ВСЕРОССИЙСКАЯ ОЛИМПИАДА ШКОЛЬНИКОВ
ПО БИОЛОГИИ. 2020-2021 уч. г.
ПРИГЛАСИТЕЛЬНЫЙ ШКОЛЬНЫЙ ЭТАП
4 КЛАСС

Часть 1

Вам предлагаются тестовые задания с выбором ОДНОГО ПРАВИЛЬНОГО варианта ответа из четырёх.

1. **Вернувшись после летних каникул с моря, Руслан поделился с друзьями своим наблюдением: когда на камень возле берега волна случайно выбрасывает медузу, то через некоторое время медузы на камне уже нет, она пропадает. С чем это связано? Ребята предложили несколько объяснений такому исчезновению, выбери из них верное.**

а) медуза довольно быстро высыхает на солнце
б) медузу довольно быстро съедают другие животные
в) медуза, двигая попеременно щупальцами и колоколом, постепенно перемещается назад, в воду
г) медузу в воду перенесли сухопутные животные

2. **Какое млекопитающее в этом списке самое большое по размерам и по весу (если считать средние размеры и вес взрослого организма)?**

а) кабан
б) барсук
в) рысь
г) орангутан

3.

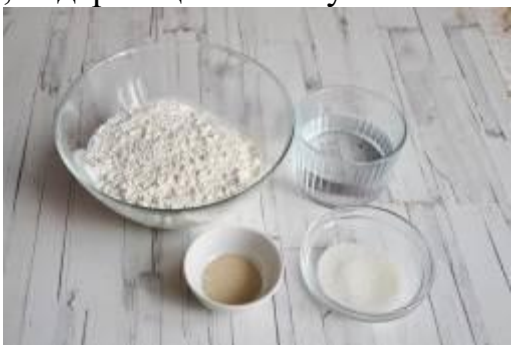

Если развести в тёплой воде пекарские дрожжи, добавить сахар, муку и оставить их на некоторое время, объём смеси увеличится. Причиной этого является:

а) выделение углекислого газа дрожжами
б) интенсивное размножение дрожжей
в) набухание клейковины – белков семян пшеницы
г) набухание крахмала, содержащегося в муке

4. Всем известно, что есть лекарственные растения. Однако есть и лекарственные животные, то есть такие животные от которых получают лекарственные вещества. Змея - один из самых известных примеров, ведь её яд врачи превращают в лекарства. Но есть и другие примеры. Найди в списке животных лекарственное.

а) ёж
б) северный олень
в) шершень
г) шимпанзе

5.

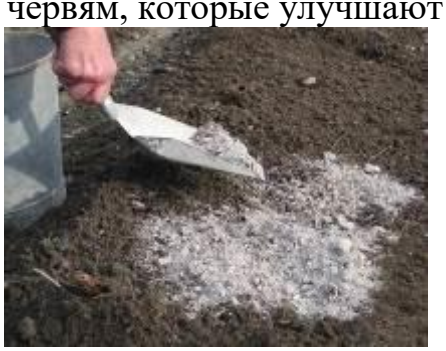

Почему в прежние времена, а порой и сейчас, золу из печки часто вносили весной в почву при посадке различных сельскохозяйственных культур?

а) Зола содержит много органических и минеральных веществ, необходимых растениям.
б) Добавление золы делает почву более лёгкой в обработке.
в) Зола содержит минеральные вещества, необходимые растениям.
г) Зола нужна дождевым червям, которые улучшают почву.

6. Открытый пакет молока рекомендуют хранить в холодильнике, в холоде, а не при комнатной температуре. Причём рекомендуют это даже для стерилизованного молока, в котором исходно все бактерии убиты. Найдите верное объяснение, почему в холодильнике нужно хранить даже стерилизованное молоко?

а) Потому что длительный контакт с кислородом воздуха портит вкус молока.
б) Потому что споры бактерий из воздуха могут попасть в молоко, выйти из состояния покоя и размножиться.
в) Потому что в холодильнике есть специфические бактерии, которые быстро размножаются в молоке.
г) Потому что вирусы сохраняются после стерилизации молока и могут размножиться.

7.

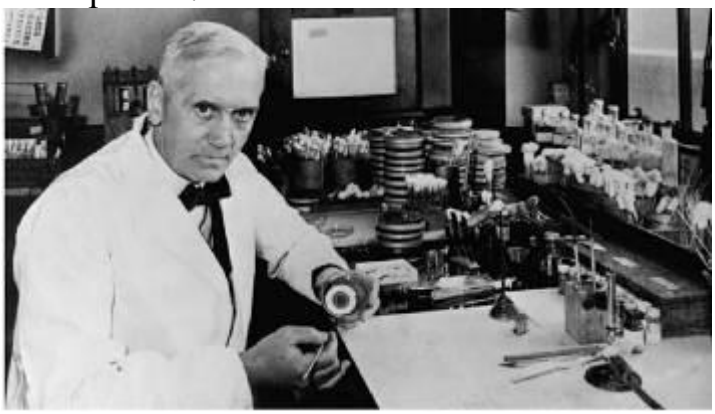

В 1928 году английский учёный Александр Флеминг выращивал на агаре культуру золотистого стафилококка (болезнетворные бактерии). Рядом случайно вырос плесневый гриб - пеницилл и Флеминг обнаружил отсутствие живых бактерий вокруг гриба. С чем была связана их гибель?

а) Грибы выделяли в среду вещества, вызывающие гибель золотистого стафилококка.

б) Гриб потреблял из среды те же питательные вещества, что и бактерии, и бактериям не хватило питания.

в) Гриб занял всё свободное пространство чашки, и бактерии перестали размножаться из-за нехватки места.

г) Гриб питался бактериями.

8. Правила гигиены говорят, что перед употреблением продукты нужно мыть. Однако хлеб мыть нельзя, он размокнет. Как же быть с хлебом, если строго соблюдать правила гигиены?

а) по правилам хлеб не моют, а обрезают корочку

б) по правилам хлеб не моют, а протирают слегка влажной салфеткой

в) у хлеба гладкая корочка, поэтому хлеб достаточно обмахнуть салфеткой (бактерии не удерживаются на его поверхности)

г) хлеб производят в условиях, где нет болезнетворных микробов, и упаковывают в индивидуальную упаковку, которая препятствует их доступу к корочке хлеба

Часть 2

Вам предлагаются тестовые <u>задания с множественными вариантами ответа</u> (от 0 до 5).

1. На рисунках изображены съедобные растения. Выберите из них те, которые относятся к двулетникам и в первый год своей жизни накапливают питательные вещества, а на второй год цветут, расходуя их.

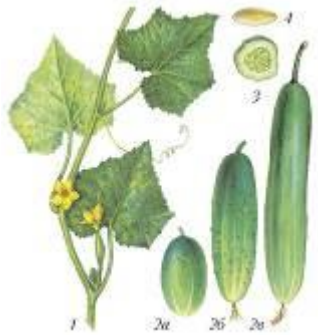	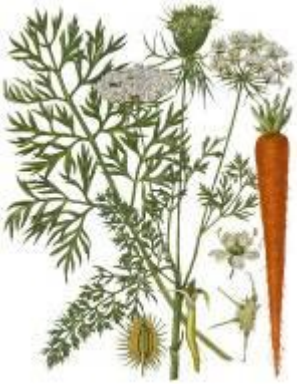	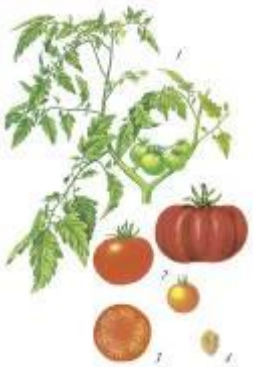
а) огурец	б) морковь	в) томат
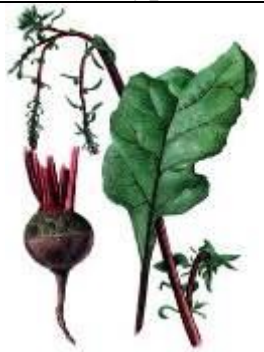	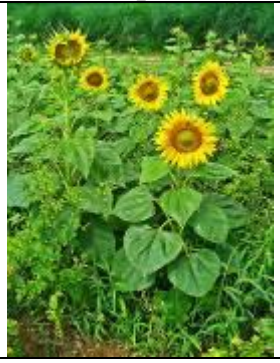	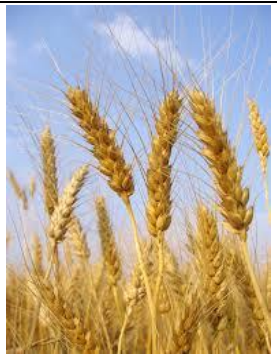
г) свёкла	д) подсолнечник	е) пшеница

2.

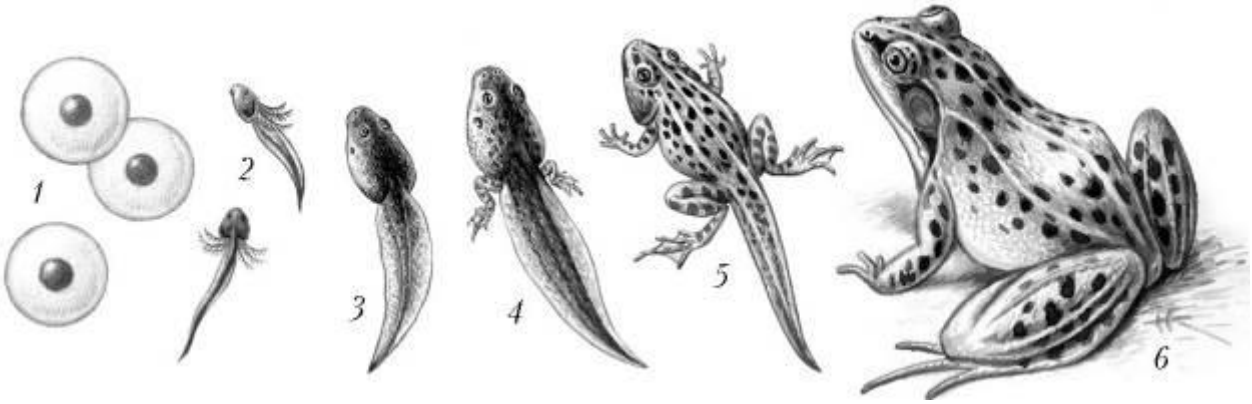

Рассмотрите на рисунке жизненный цикл лягушки и выберите верные утверждения.

а) Из икры (1) вылупляется маленькая лягушка, внешне такая же, как и взрослое животное.

б) На ранних стадиях развития (2) головастик имеет наружные жабры.
в) У взрослой лягушки (6) дыхание осуществляется не только лёгкими, но и жабрами.
г) У головастика лягушки первыми развиваются передние конечности.
д) При развитии из головастика во взрослую лягушку его хвост рассасывается.
е) У головастика лягушки первыми развиваются задние конечности.

3. Отметьте в списке парнокопытных животных:

а) слон
б) антилопа
в) зебра
г) жираф
д) верблюд
е) носорог

4. Отметьте в списке животных, у которых есть клюв:

а) ящерица
б) кальмар
в) тукан
г) щука
д) черепаха
е) утконос

5. Отметьте в списке верные правила гигиены:

а) заниматься умственным трудом лучше на голодный желудок
б) ложиться спать и просыпаться утром лучше в строго определенные часы (соблюдать режим сна)
в) чистить зубы надо не только с передней стороны, но и с задней
г) лучшая температура в школьном кабинете - 20-22 градуса
д) перед приемом пищи всегда необходимо мыть руки
е) сон взрослого человека должен составлять не менее 10 часов в сутки

Часть 3

Вам предлагаются тестовые задания в виде суждений, с каждым из которых следует либо согласиться, либо отклонить.

1). Некоторые бактерии не погибают при кипячении даже в течении 15 минут.
2). Есть особые компьютерные вирусы, которые вредны для человека и некоторых других млекопитающих.
3). Есть бактерии, способные к фотосинтезу.
4). Белые лепестки нужны ромашке для привлечения насекомых.
5). В основе ногтей и волос одно и то же вещество.

Часть 4

Установите соответствия. Ответы внесите в таблицу.

Задание 1. Перед вами фотографии животных (А–Е), которых в разных странах мира употребляют в пищу. К каким систематическим группам (1–4) они относятся? Установите соответствие.

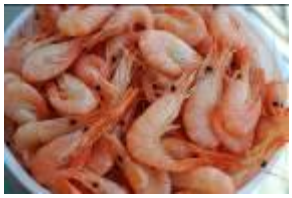
А) креветки;

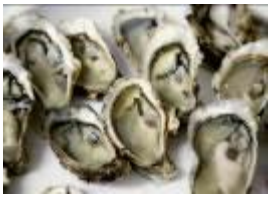
Б) устрицы;

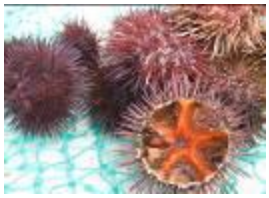
В) морские ежи;

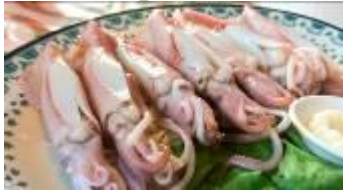
Г) кальмары;

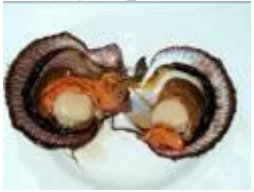
Д) морские гребешки;

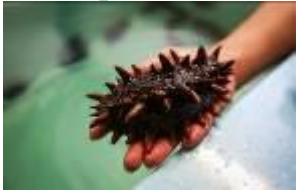
Е) трепанг.

Систематические группы:
1) Иглокожие;
2) Ракообразные;
3) Головоногие моллюски;
4) Двустворчатые моллюски.